Colegio José Manuel Balmaceda
Ana Karina Pino Mena
2ro básico

GUÍA MATEMÁTICAS

UNIDAD 1: Contar los números hasta el 500

Objetivo: Contar números del 0 al 500 de: 2 en 2; de 5 en 5; de 10 en 10 y de 100 en 100

I.- Completa la secuencia numérica contando de 1 en 1:

1			4		6				10
	12			15		17			20
21		23	24				28		
	32				36				40
41			44			47			
		53					58		
	62			65					70
		73			76				
81			84			87			90
91				95					100

II.- Completa la tabla

Completa las tablas con el número anterior y el posterior

Número anterior		Número posterior
	7	
	10	
	18	
	23	
	29	

Número anterior		Número posterior
	32	
	36	
	41	
	47	
	50	

III.- Completa cada serie numérica según lo pedido:

Contar de 2 en 2

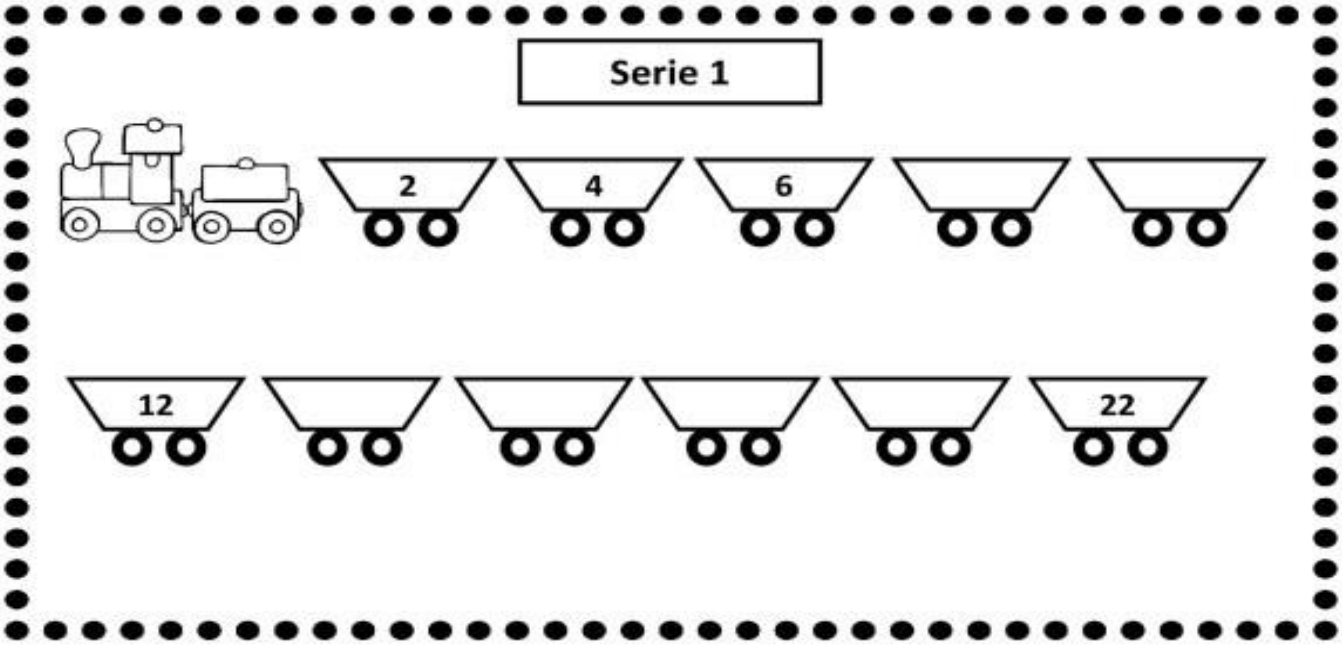

Contar de 5 en 5

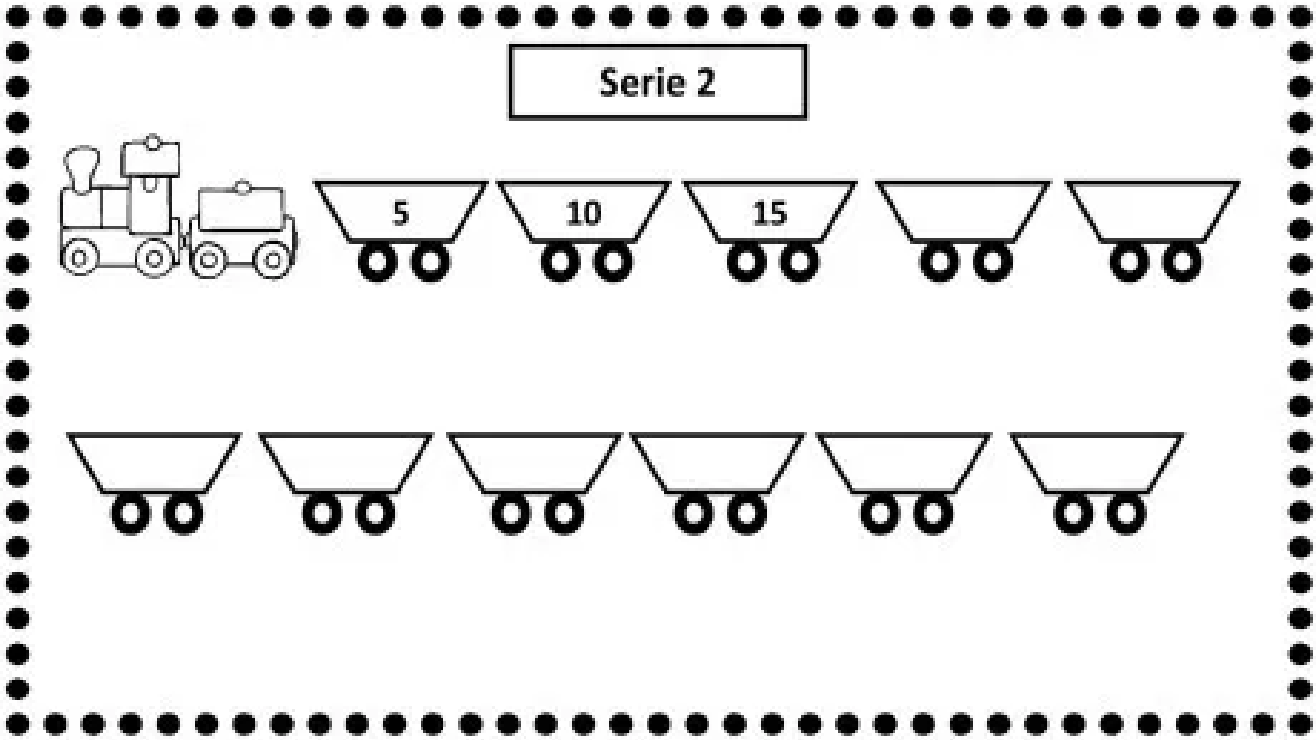

Contar de 10 en 10

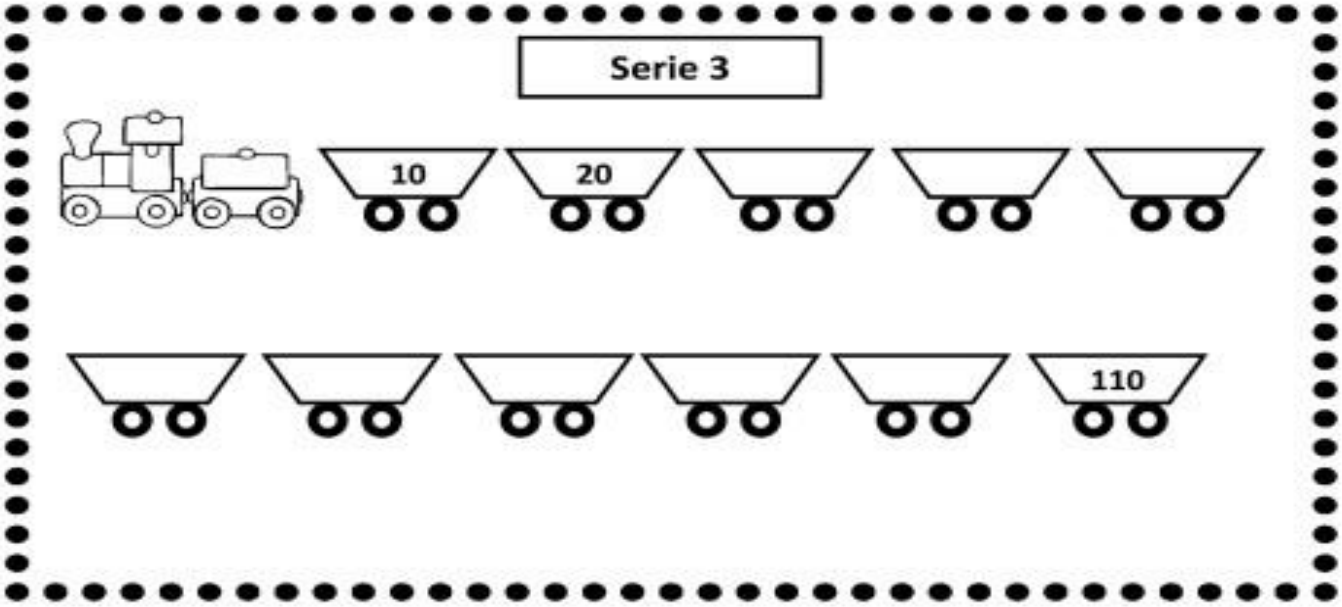

Contar de 2 en 2

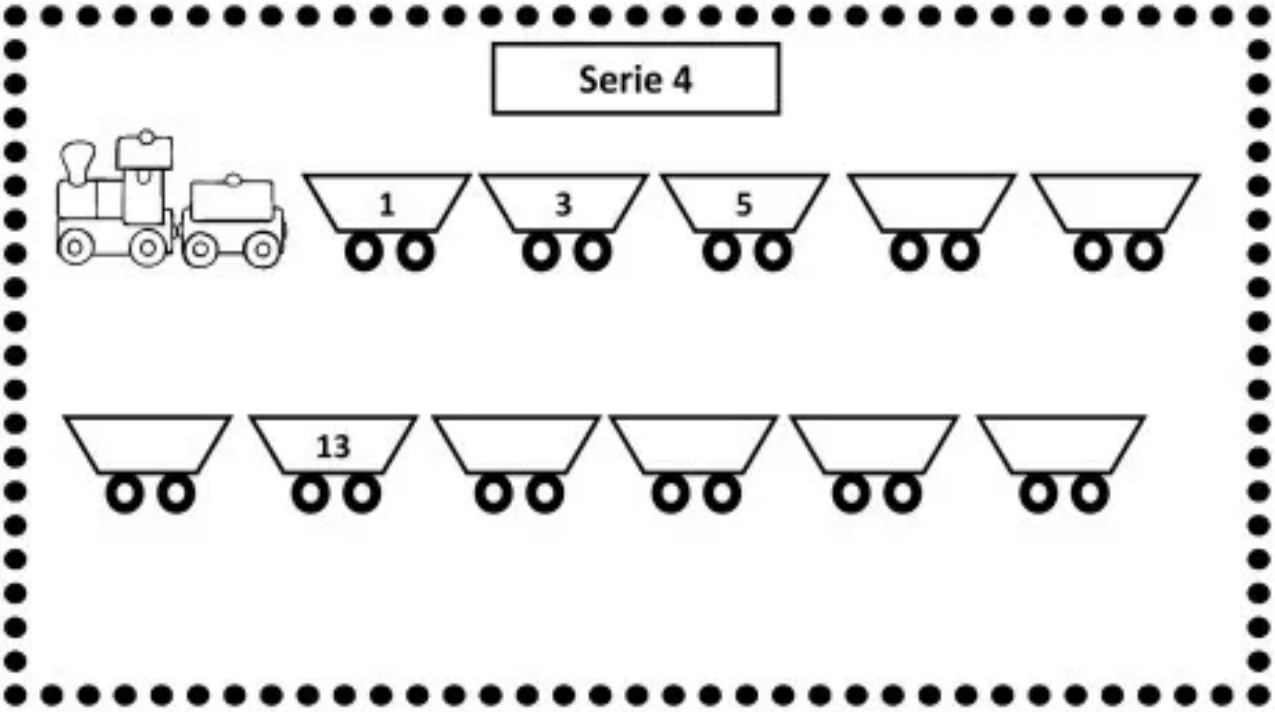

Nombre: _____

Series de sumas

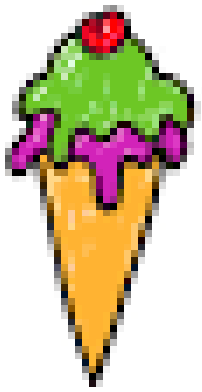

+2 +3 +2 +5

5 ◯ ◯ ◯ ◯ ◯

+3 +2 +4 +5 +3

4 ◯ ◯ ◯ ◯ ◯ ◯

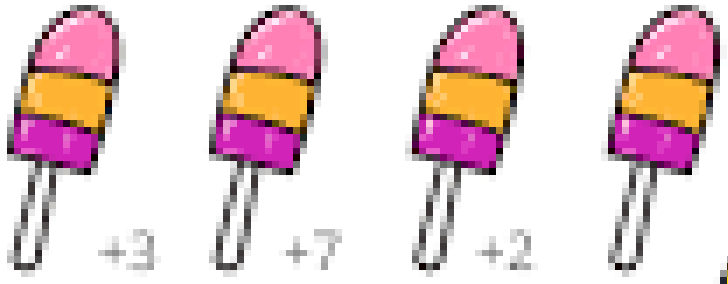

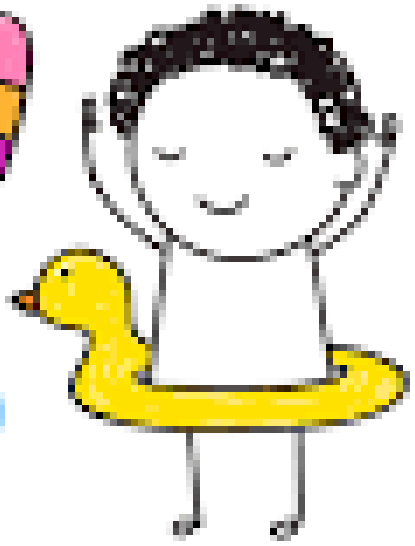

+3 +7 +2

5 ◯ ◯ ◯ ◯

+3 +4 +4 +2 +2

6 ◯ ◯ ◯ ◯ ◯ ◯

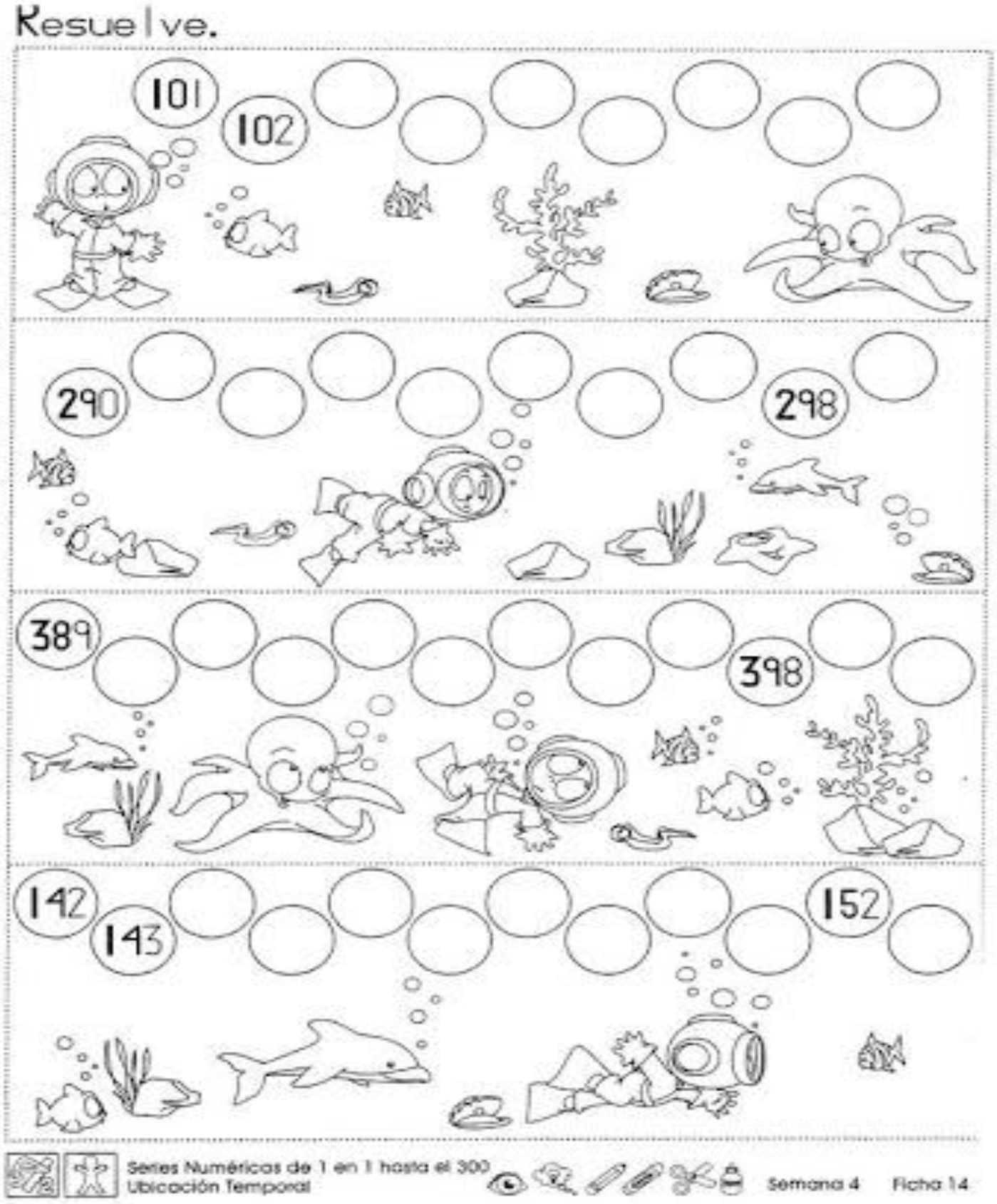

Completa la serie de números contando de 1 en 1